Guía de ejercicios Matemática

Números ordinales hasta el quinto

Nombre:_____ **Curso:**_____ **Fecha:**_____

1- Encierra el caballo que se encuentra en el lugar indicado.

Segundo	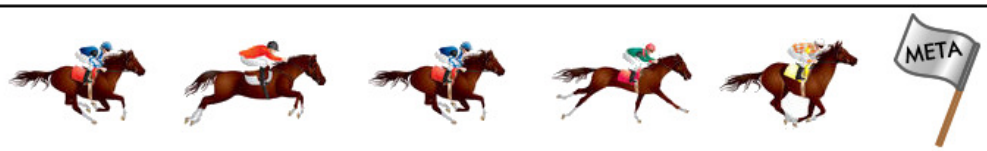
Cuarto	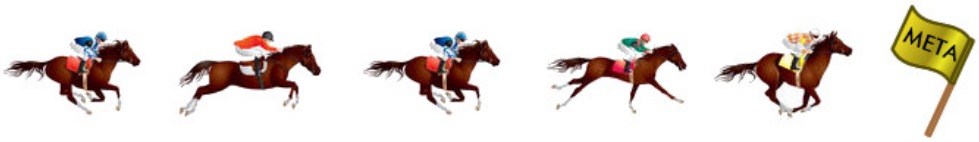
Quinto	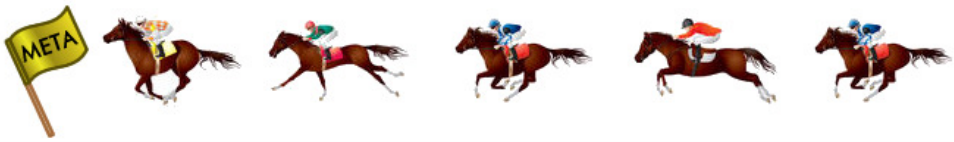

2- Encierra la nave que se encuentra en el lugar indicado.

Primero	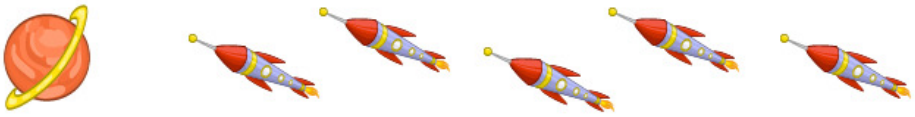
Tercero	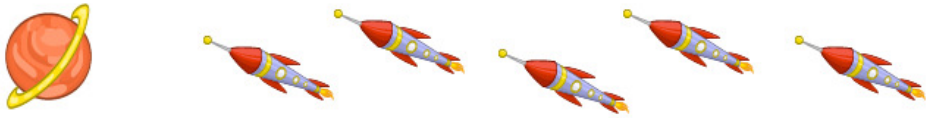
Segundo	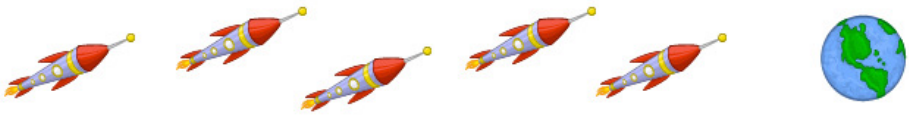